Nome: _____ Data: _____

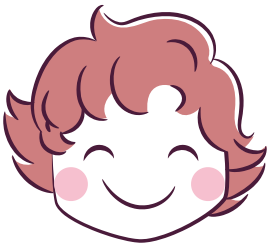

ADDIZIONI

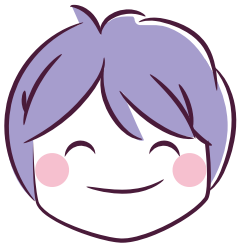

Risolvi le addizioni seguendo la logica data!

▲ + 2

12	14
15	
11	
16	
18	

▲ + 3

17	
12	
16	
15	
14	

▲ + 4

14	
16	
12	
11	
13	

▲ + 5

13	
11	
14	
15	
12	